# 問題 1: 2 次元における電気伝導度 (10 点)

次の表に 0 から 9 までの数字を書き込みなさい。

| 0 | 1 | 2 | 3 | 4 | 5 | 6 | 7 | 8 | 9 |
|---|---|---|---|---|---|---|---|---|---|
| | | | | | | | | | |

## Part A. 四端子測定法 (4PP) (1.2 点)

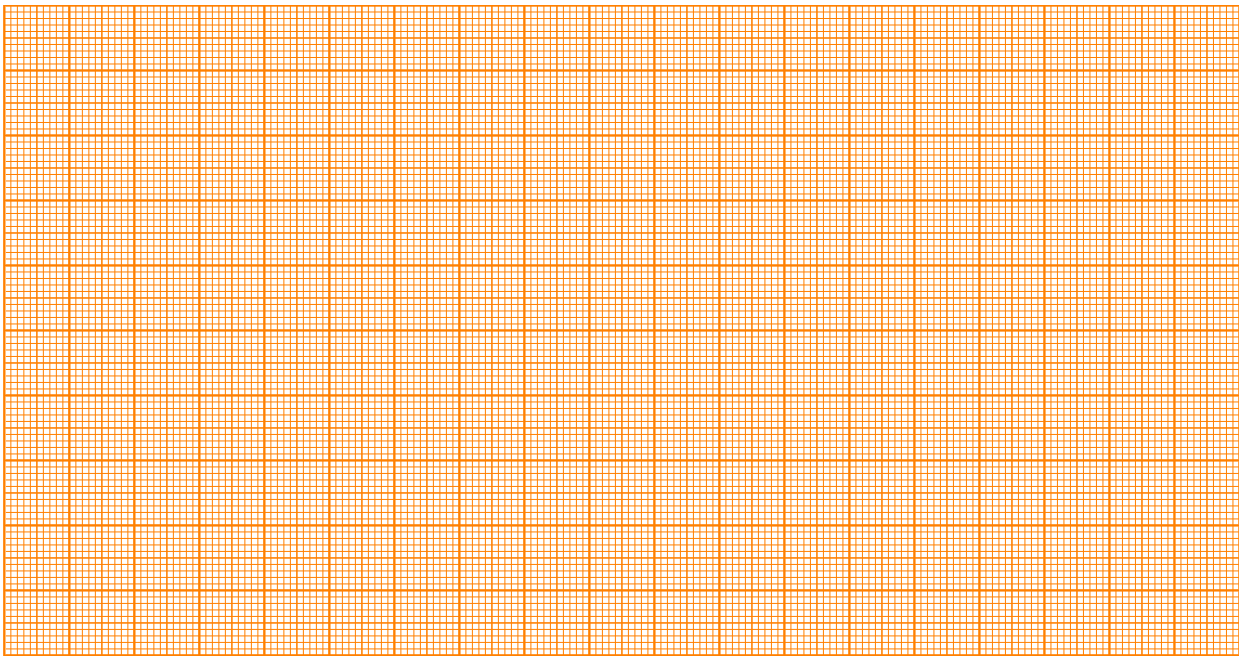

**A.1 (0.6 pt)**

$s =$

| $I$ | $V$ | $I$ | $V$ |
|---|---|---|---|
| | | | |
| | | | |
| | | | |

データを **グラフ A.1**. にプロットしなさい

**グラフ A.1**: $I$ vs. $V$

**A.2 (0.2 pt)**

$R =$

**A.3 (0.4 pt)**

$\Delta R =$

## Part B. 面抵抗率 (0.3 点)

**B.1 (0.3 pt)**

$\rho_{\square} \equiv \rho_{\infty} =$

## Part C. 異なる試料サイズでの測定 (3.2 points)

**C.1 (3 pt)**

$s =$

$\rho_\infty =$

空いている列は途中計算に用いてよい。

| $w/s$ | | | | | | $f(w/s)$ |
|---|---|---|---|---|---|---|
| | | | | | | |
| | | | | | | |
| | | | | | | |
| | | | | | | |
| | | | | | | |
| | | | | | | |
| | | | | | | |
| | | | | | | |
| | | | | | | |
| | | | | | | |
| | | | | | | |
| | | | | | | |
| | | | | | | |
| | | | | | | |
| | | | | | | |
| | | | | | | |
| | | | | | | |
| | | | | | | |
| | | | | | | |
| | | | | | | |
| | | | | | | |
| | | | | | | |

**C.2 (0.2 pt)**
**C.1** の表に結果を記入せよ。

## Part D. 形状補正係数 (1.9 points)

**D.1 (1.0 pt)**
データを、後のページにある方眼 (**グラフ D.1a**)、片対数 (**グラフ D.1b**)、両対数 (**グラフ D.1c**) のうち最も適切なグラフ用紙にプロットしなさい。

**D.2 (0.9 pt)**

$a =$

$b =$

**グラフ D.1a: 方眼目盛:**

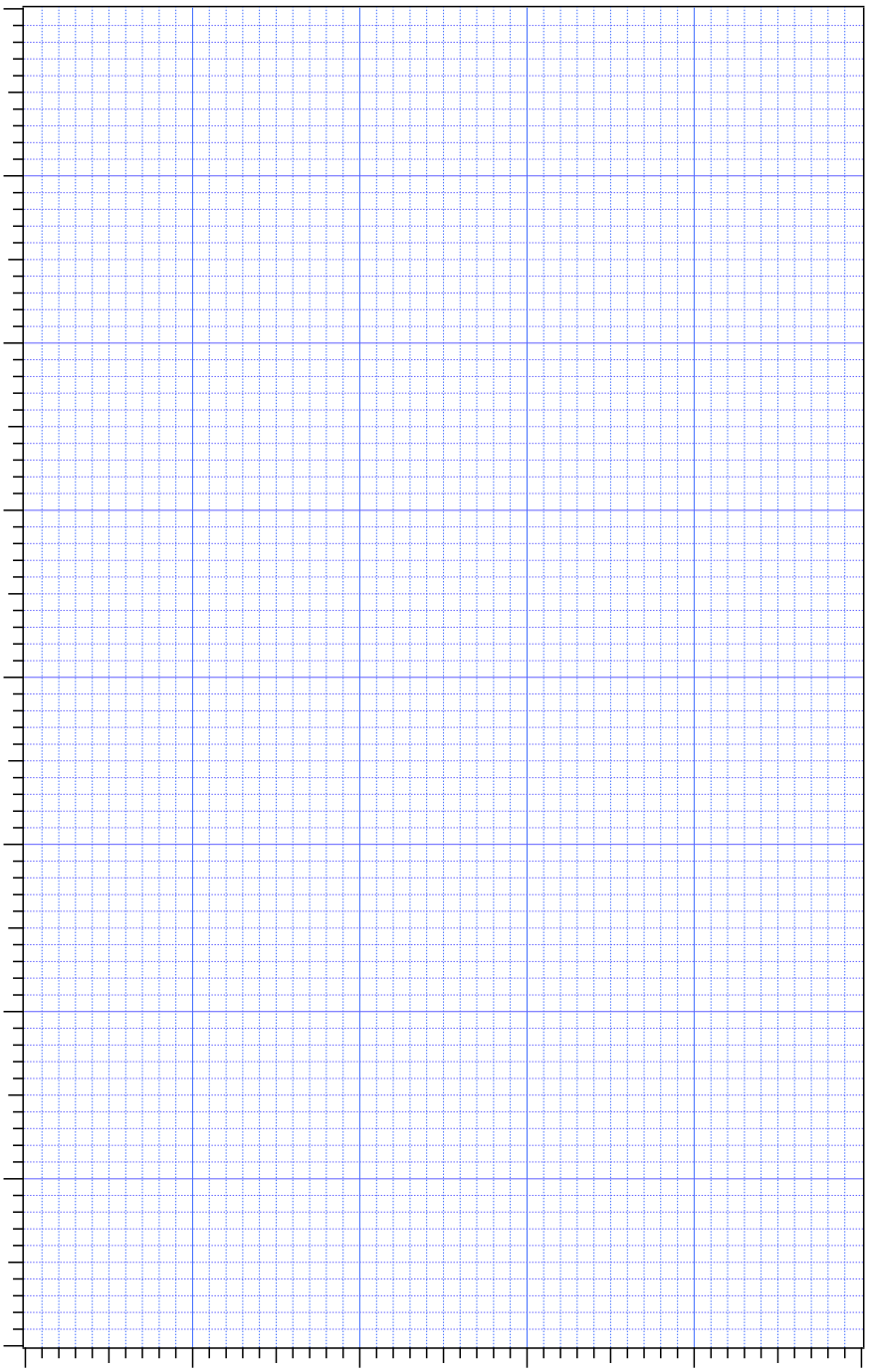

**グラフ D.1b: 片対数目盛:**

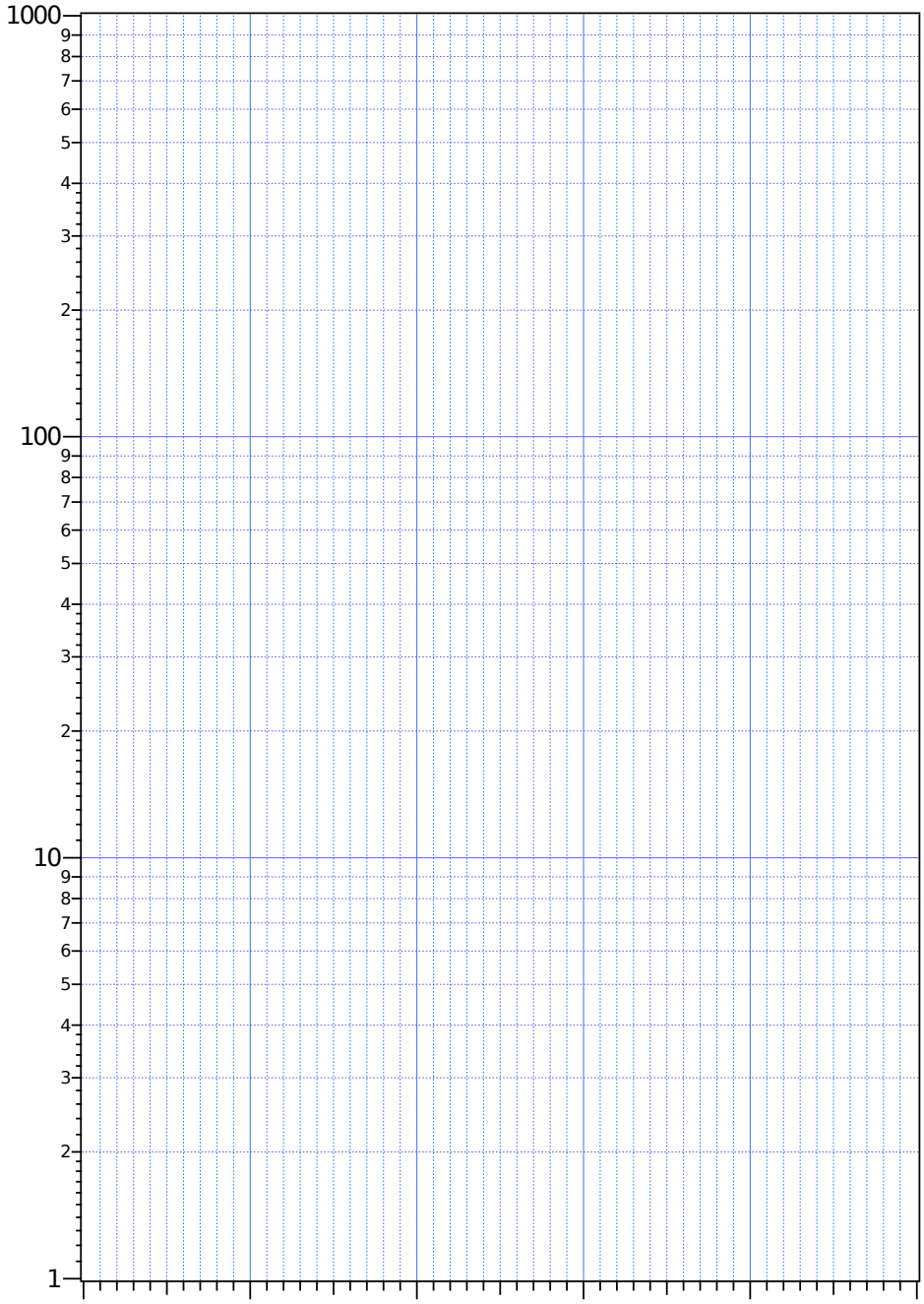

**グラフ D1c: 両対数目盛:**

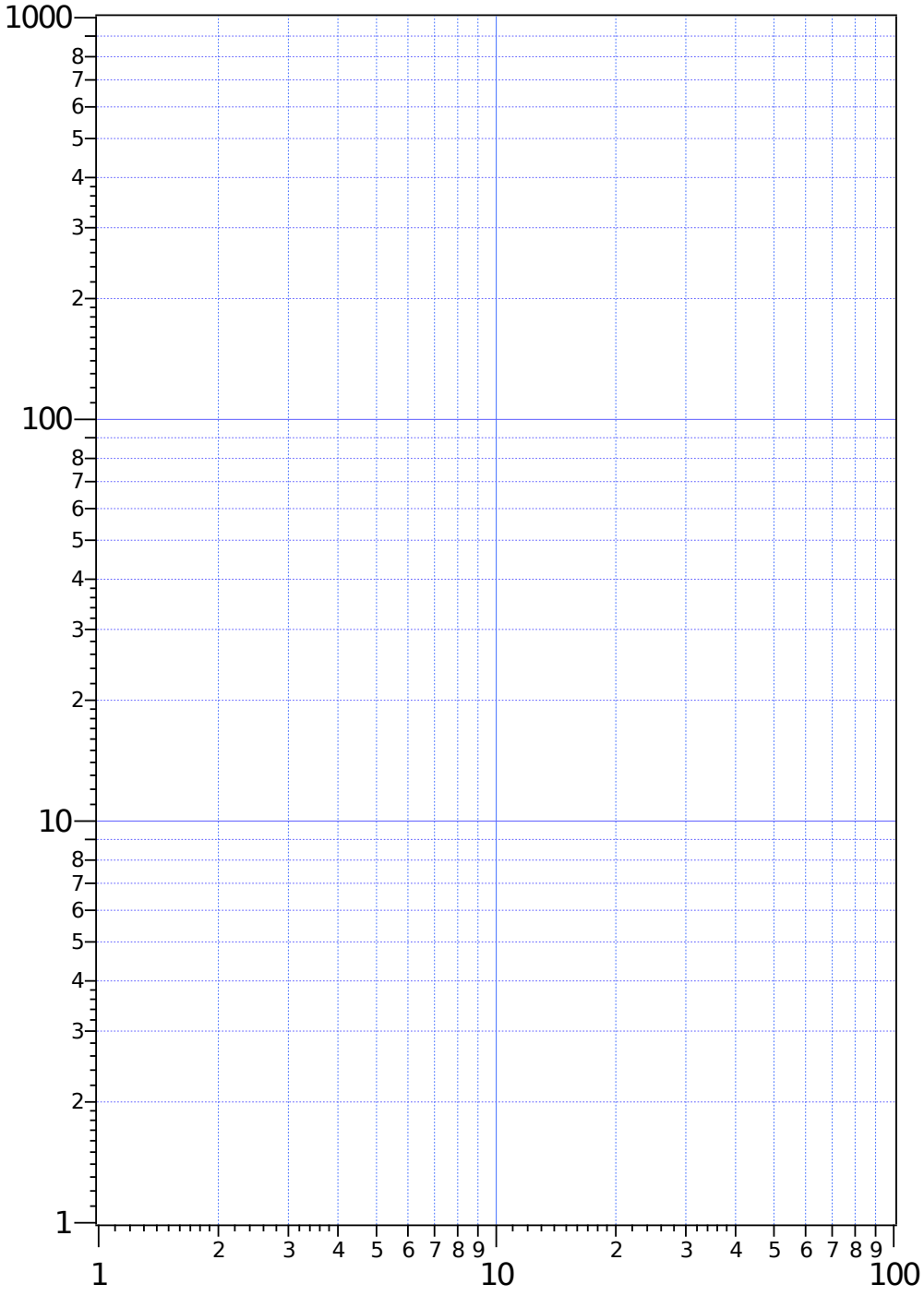

## Part E. シリコンウェハと van der Pauw 法 (3.4 points)

あなたのウェハーの番号を書きなさい：

### E.1 (0.4 pt)

| $I$ | $V$ | $I$ | $V$ |
|---|---|---|---|
| | | | |
| | | | |
| | | | |

### E.2 (0.4 pt)

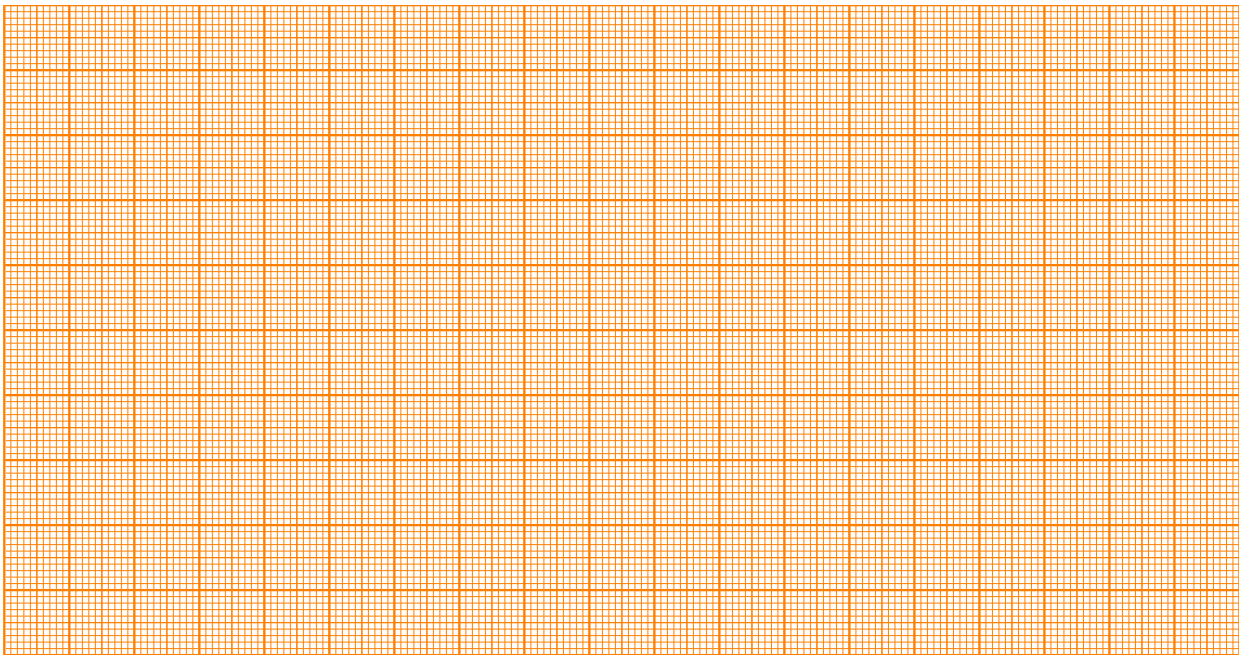

**グラフ E.2**: $I$ vs $V$

$R_{4PP} =$

**E.3 (0.2 pt)**

$w =$ $\rightarrow w/s =$ $f(w/s) =$

**E.4 (0.1 pt)**

$\rho_{\square}(\mathrm{4PP})$

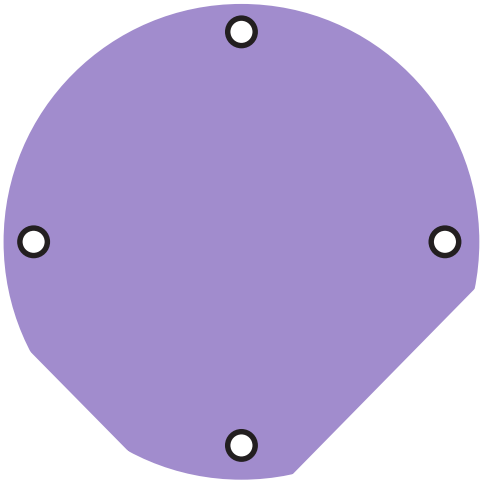

**E.5 (0.6 pt)**

図を描け (電流の向き):

| $I$ | $V$ |
|---|---|
| | |
| | |
| | |
| | |
| | |
| | |
| | |
| | |
| | |
| | |

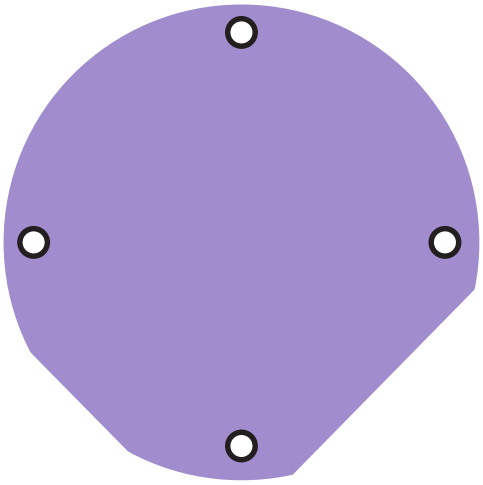

**E.6 (0.6 pt)**

図を描け (電流の向き):

| $I$ | $V$ |
|---|---|
| | |
| | |
| | |
| | |
| | |
| | |
| | |
| | |
| | |
| | |

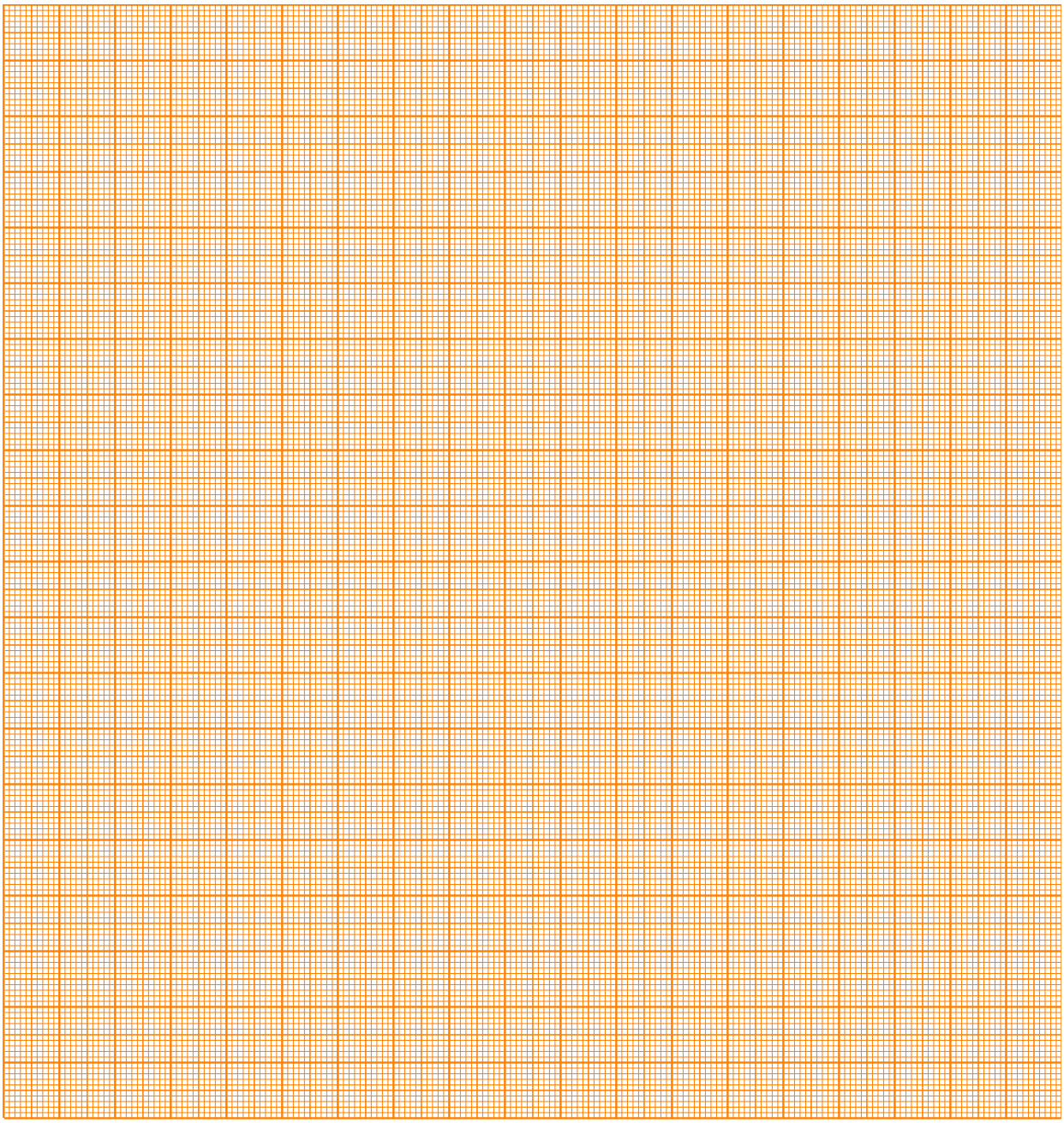

**E.7 (0.5 pt)**

**グラフ E.7**: $I$ vs. $V$

$\langle R \rangle =$

**E.8 (0.4 pt)**
計算:

$\rho_{\square}(\mathrm{vdP}) =$

**E.9 (0.1 pt)**

$\frac{\Delta\rho_{\square}}{\rho_{\square}(\mathrm{vdP})} =$ $=$ $\%$

**E.10 (0.1 pt)**

クロム膜の抵抗率 $\rho =$